ORDINARE NUMERI

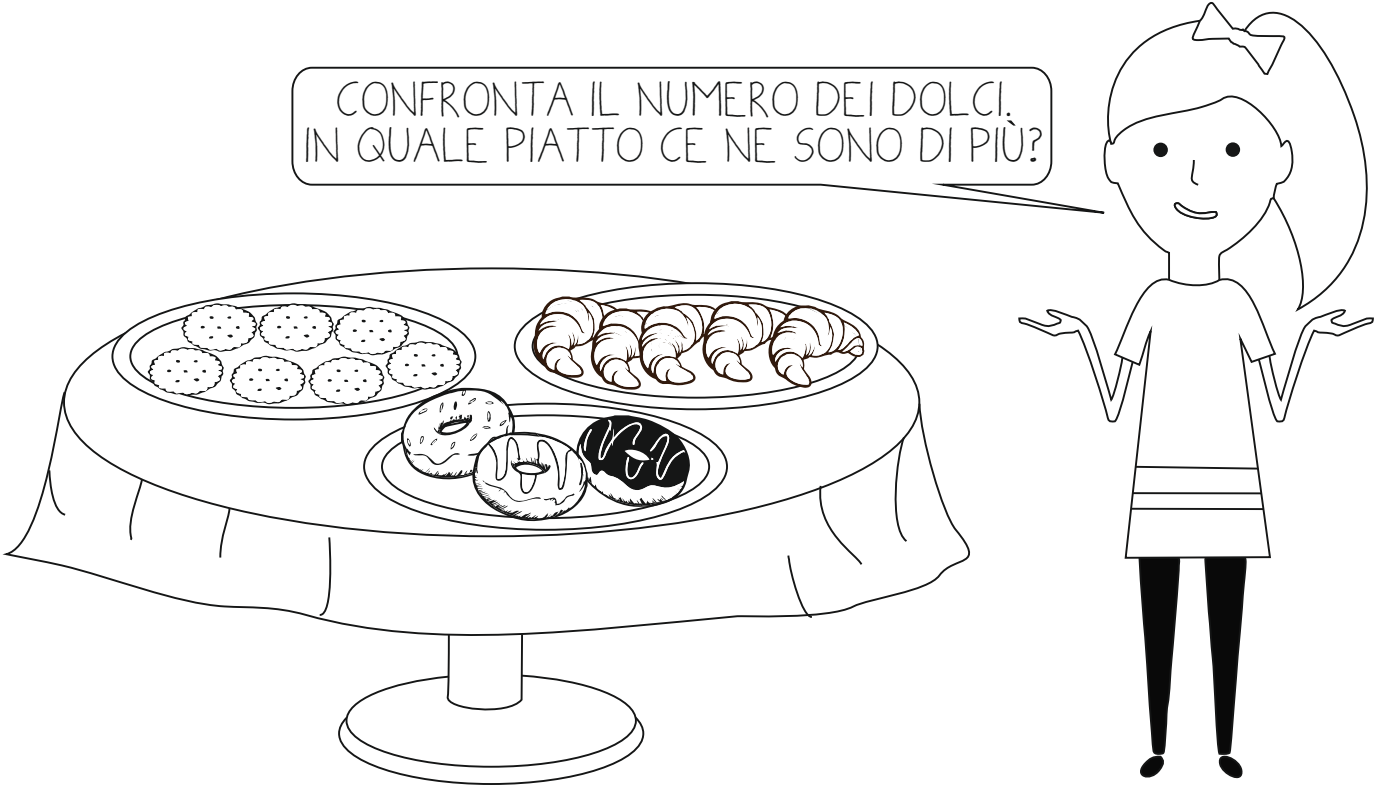

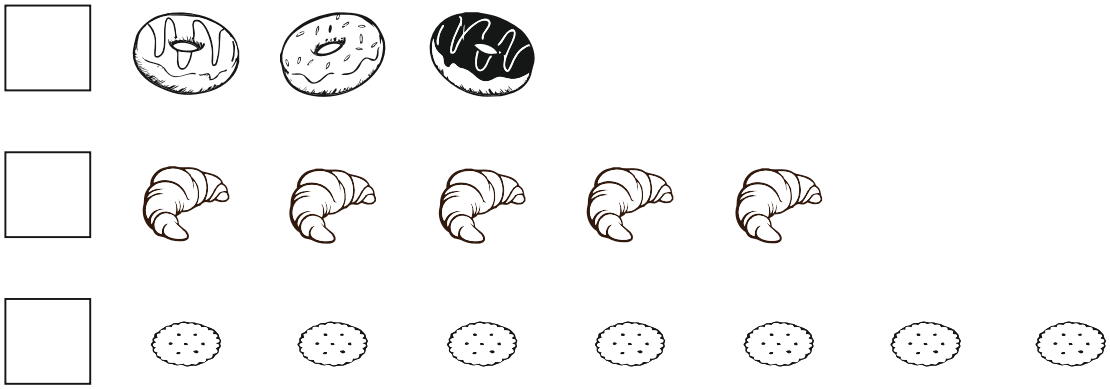

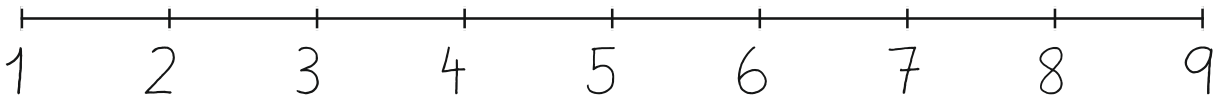

☐ È MAGGIORE DI ☐ ☐ È MINORE DI ☐

☐ È MAGGIORE DI ☐ ☐ È MINORE DI ☐

☐ ☐ ☐ ☐ ☐ ☐